Aufgabe 1:

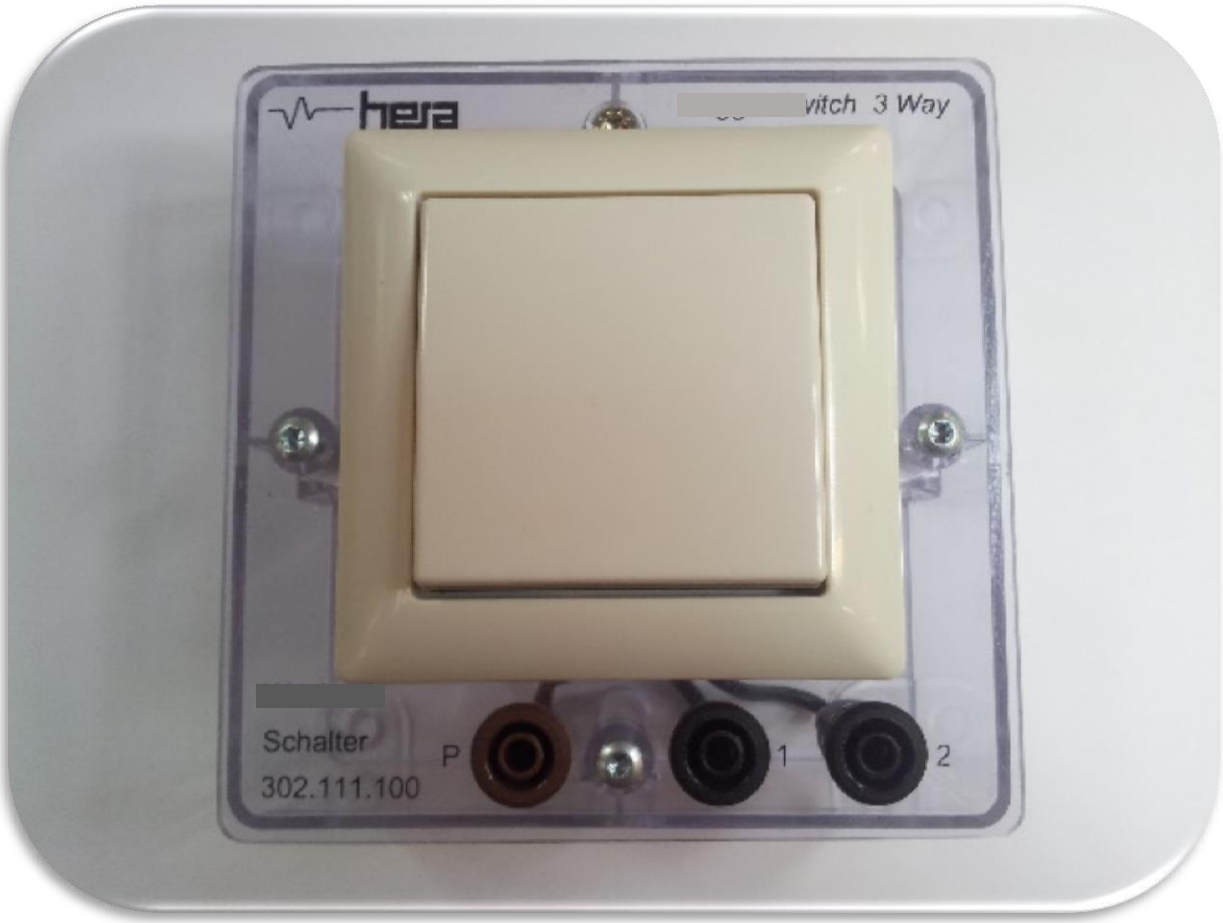

Welcher Schalter ist abgebildet?

1) Ausschalter
2) Serienschalter
3) Wechselschalter
4) Kreuzschalter
5) Kontroll-Wechselschalter

Aufgabe 2:

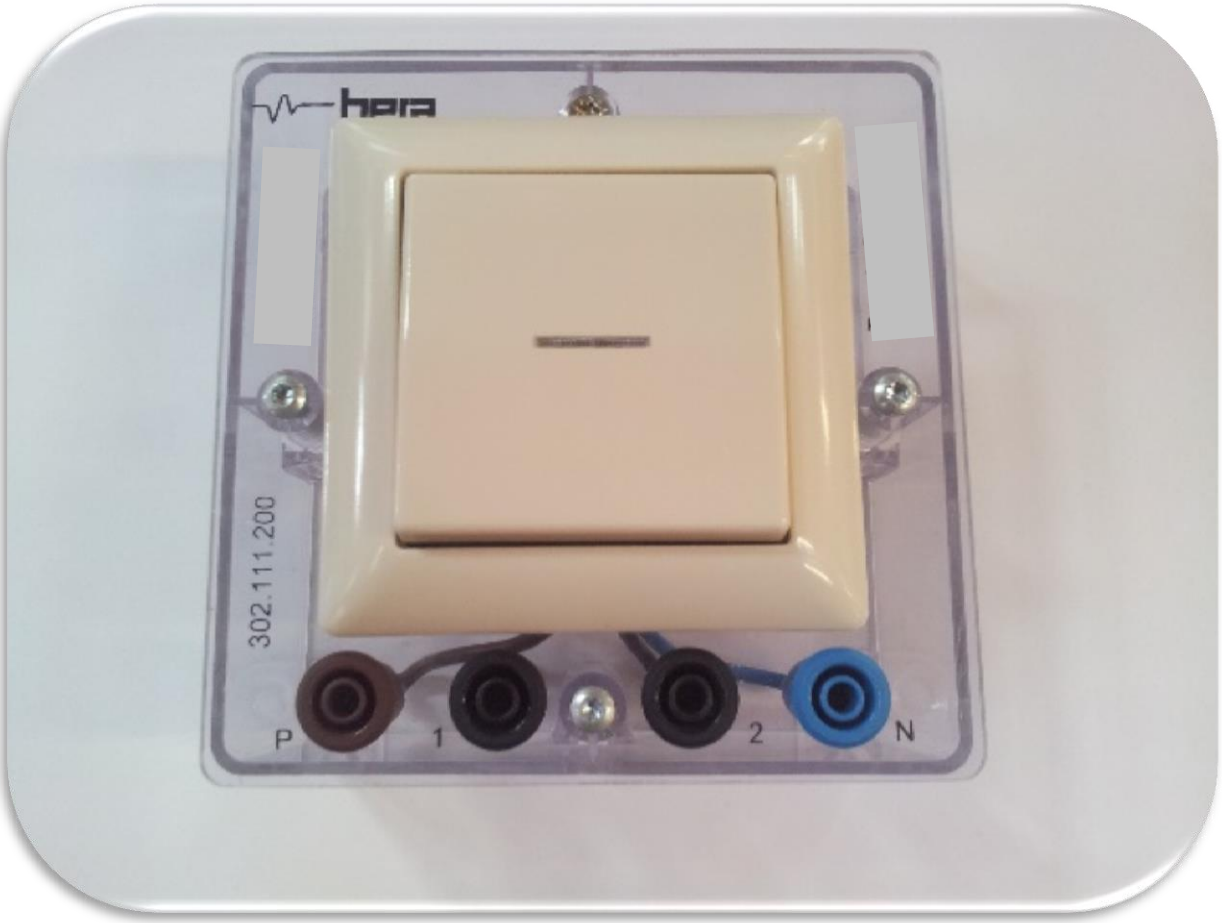

Welcher Schalter ist abgebildet?

1) Ausschalter
2) Serienschalter
3) Wechselschalter
4) Kreuzschalter
5) Kontroll-Wechselschalter

Aufgabe 3:

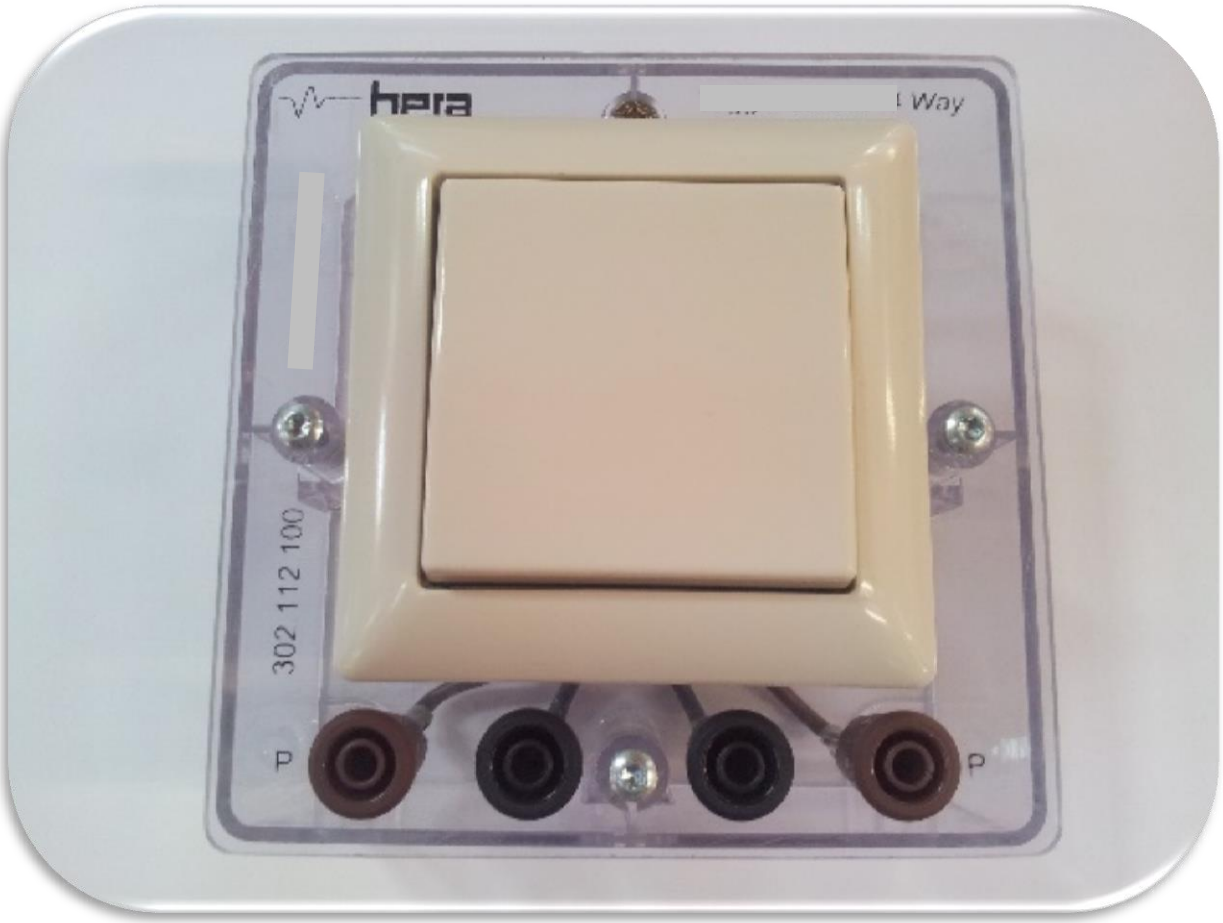

Welcher Schalter ist abgebildet?

1) Ausschalter
2) Serienschalter
3) Wechselschalter
4) Kreuzschalter
5) Kontroll-Wechselschalter

Aufgabe 4:

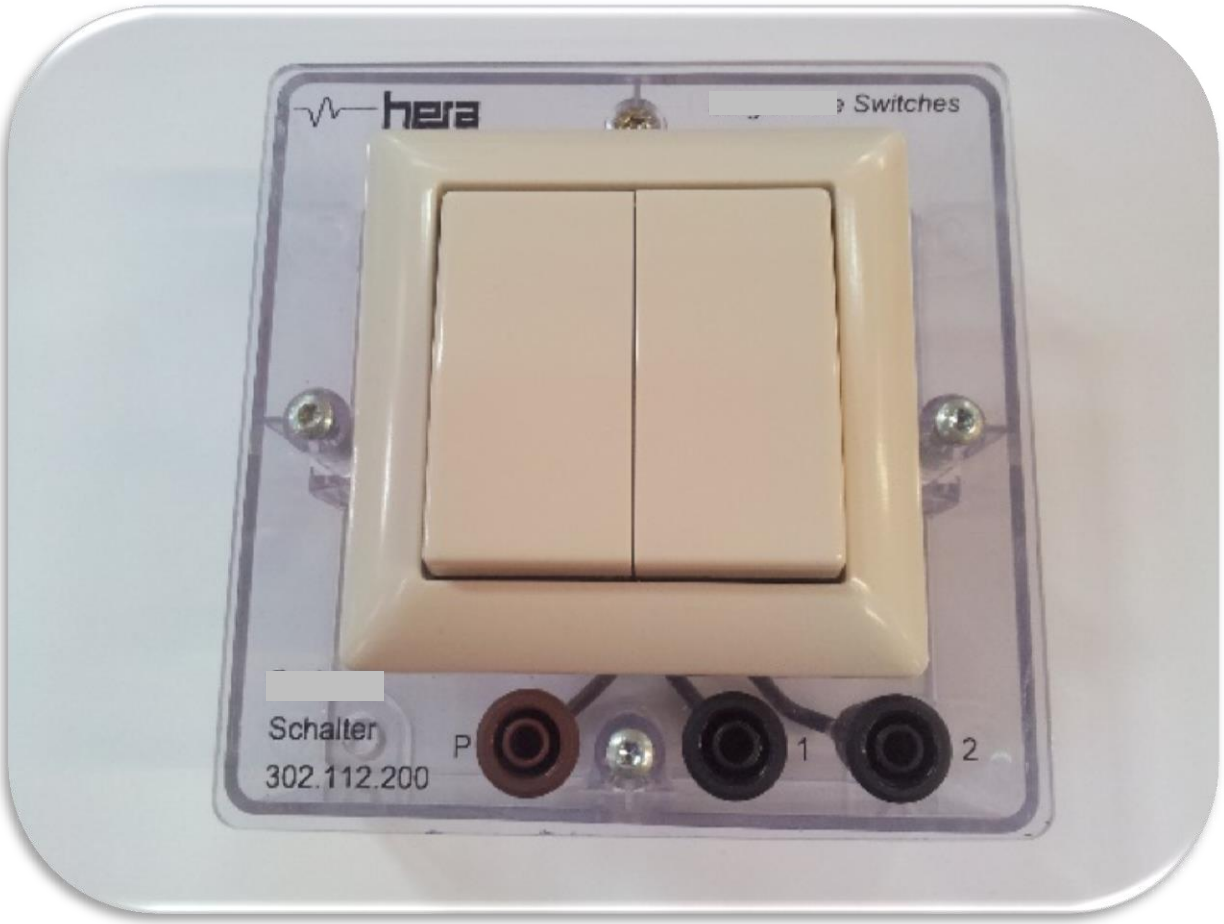

Welcher Schalter ist abgebildet?

1) Ausschalter
2) Serienschalter
3) Wechselschalter
4) Kreuzschalter
5) Kontroll-Wechselschalter

Aufgabe 5: Welche Schalter werden für eine Kreuzschaltung benötigt?

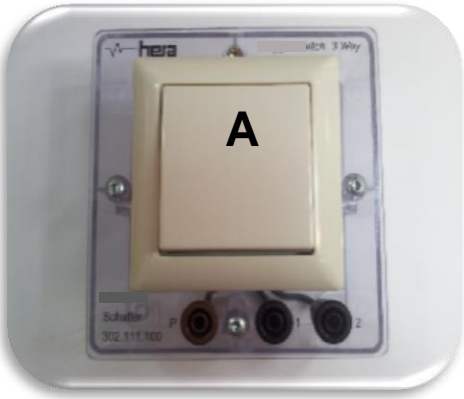

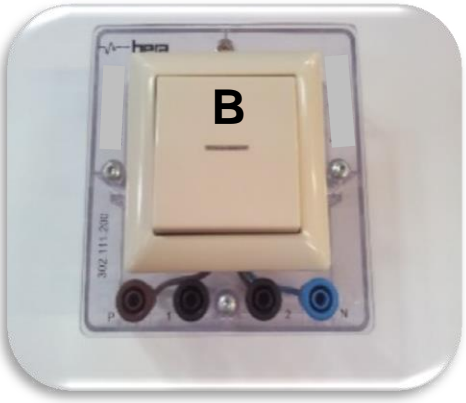

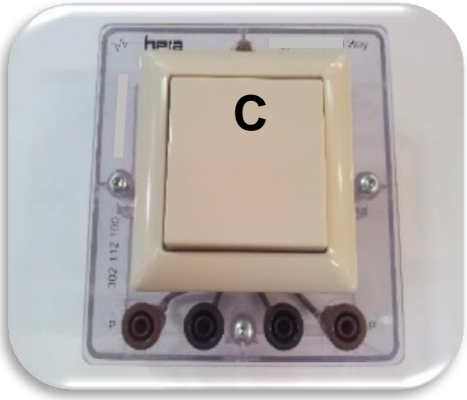

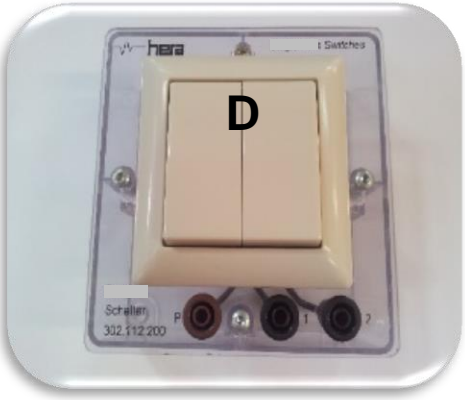

Aufgabe 6: Welcher Schalter wird für eine Serienschaltung benötigt?

a) b) c) d)

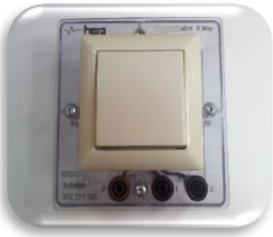
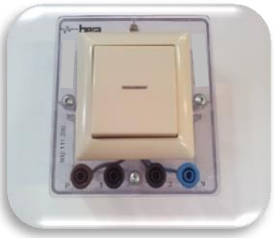
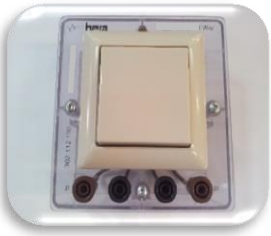
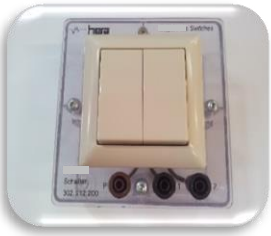

Aufgabe 7: Welche Schalter werden für eine Sparwechselschaltung benötigt?

a) b) c) d)

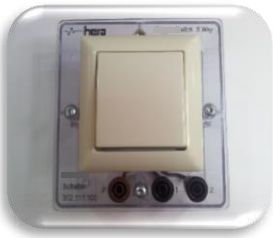
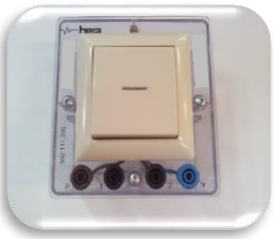
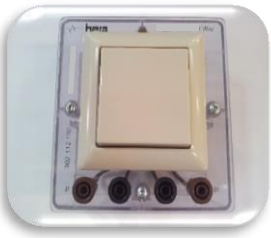
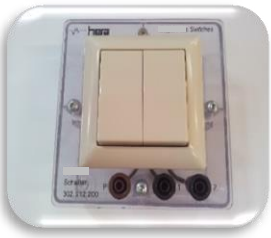

Aufgabe 8: Welche Schalter werden für eine Wechselschaltung benötigt?

a) b) c) d)

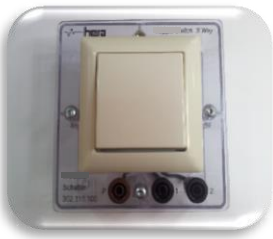
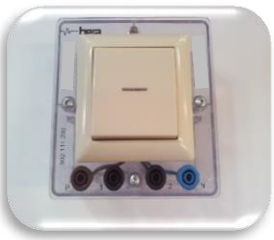
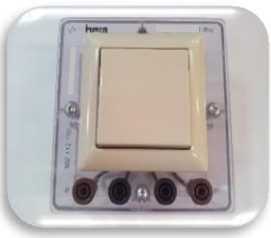
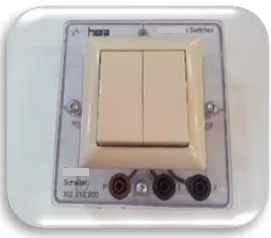

Aufgabe 9: Welche Schalter werden für eine Kontroll-Sparwechselschaltung benötigt?

a)

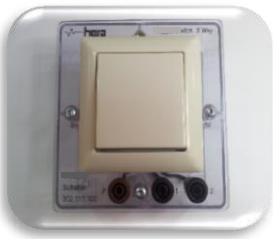

b)

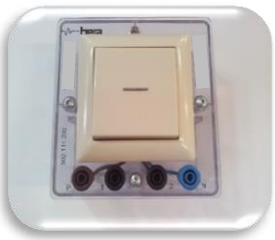

c)

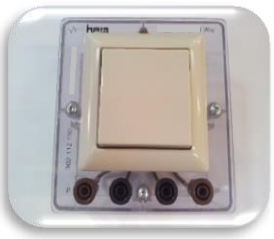

d)

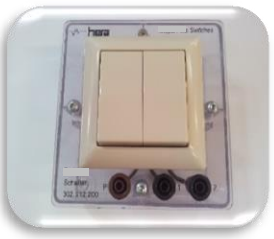

Aufgabe 10: Welche Schalter werden nicht für eine Kontroll-Sparwechselschaltung benötigt?

a)

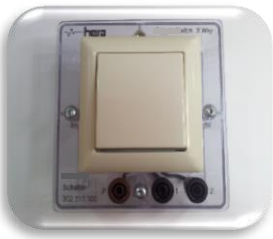

b)

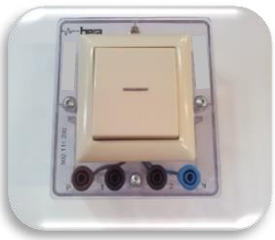

c)

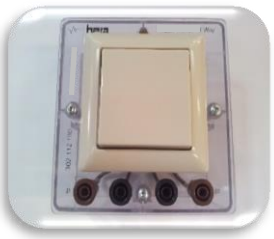

d)

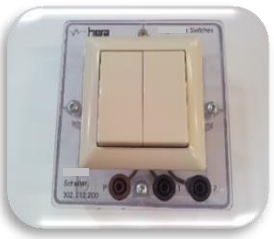

Aufgabe 11:

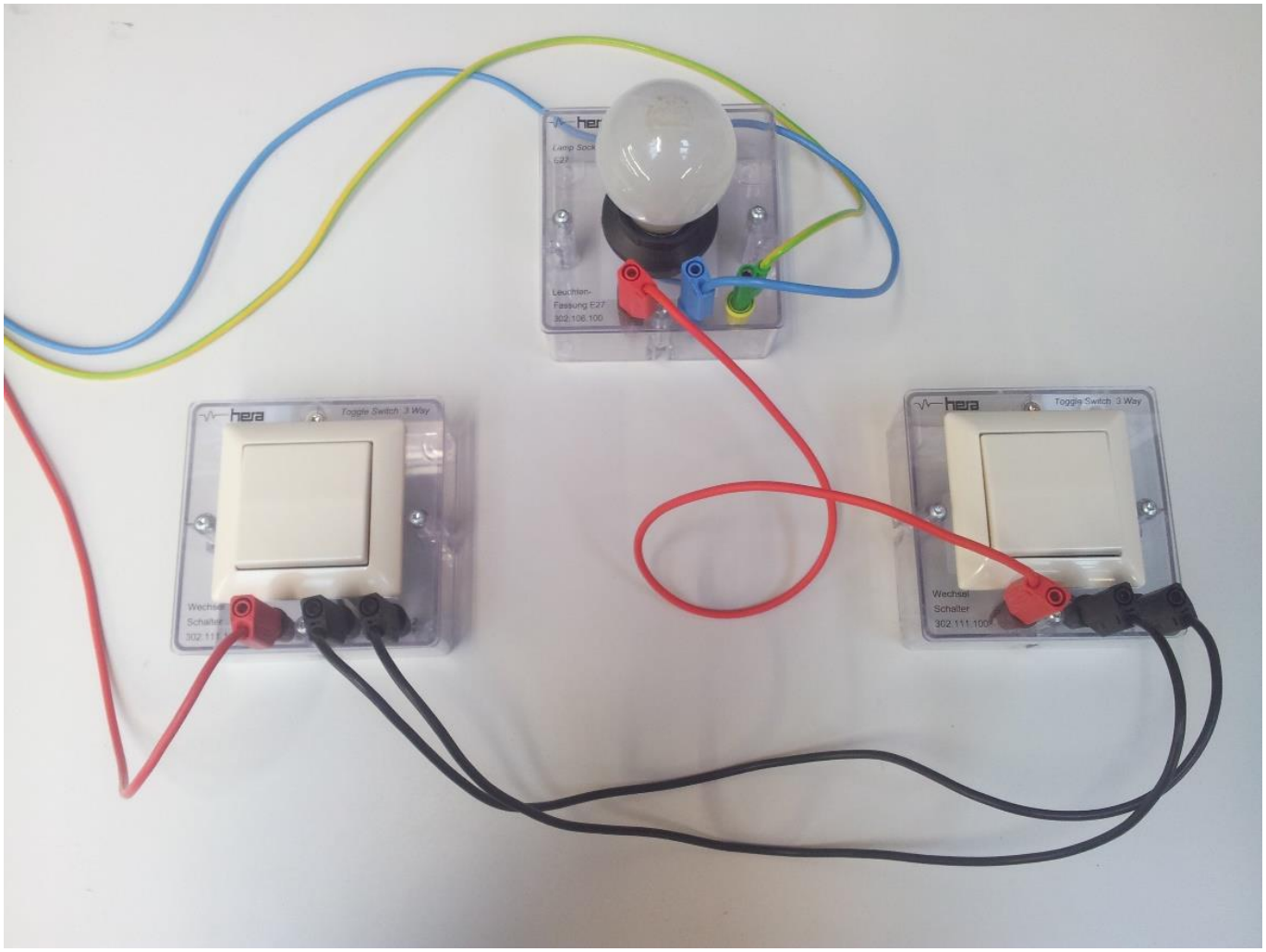

Welche Schaltung ist dargestellt? Wechselschaltung/Sparwechselschaltung

Aufgabe 12:

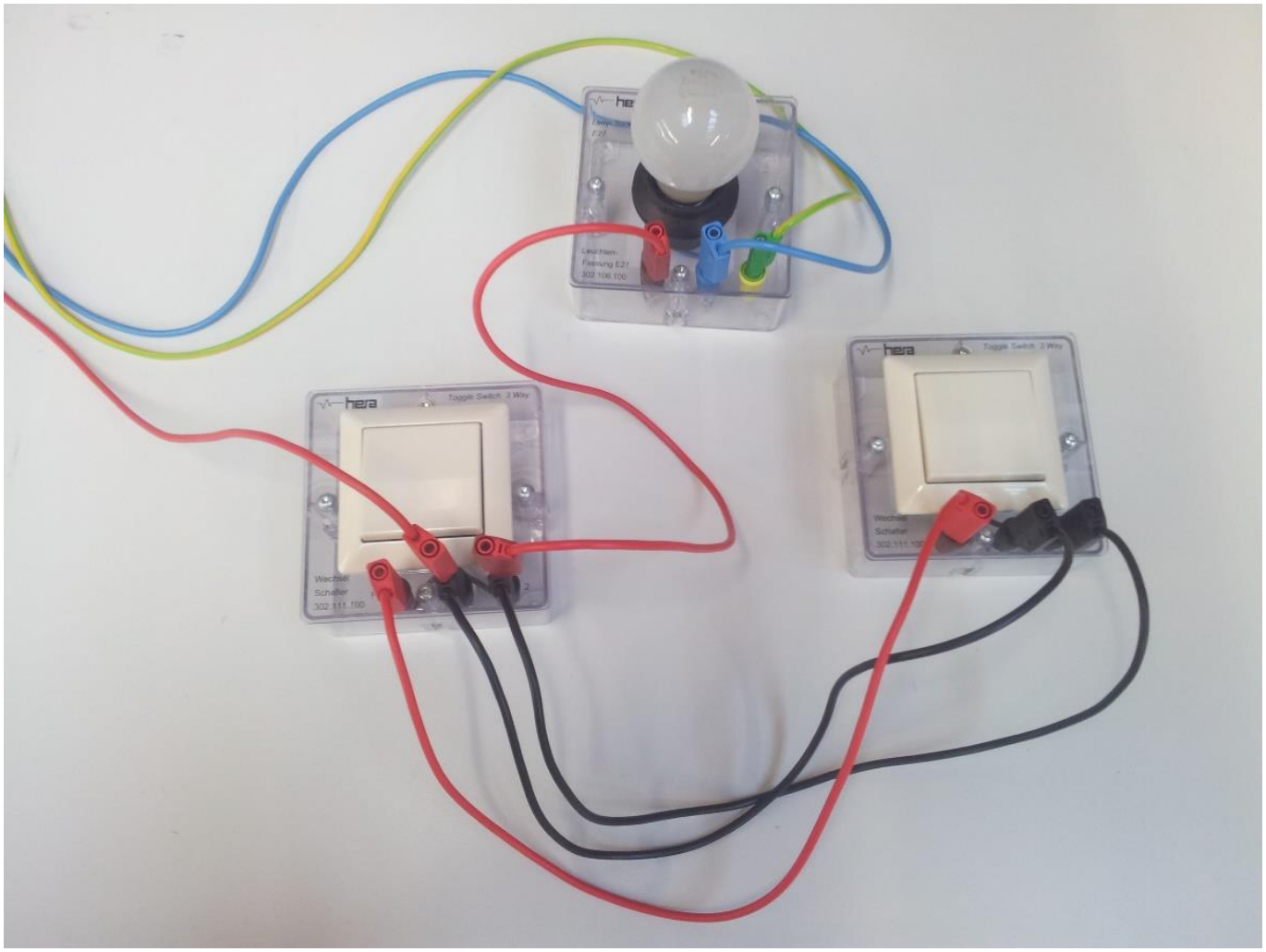

Welche Schaltung ist dargestellt? Wechselschaltung/Sparwechselschaltung

Aufgabe 13:

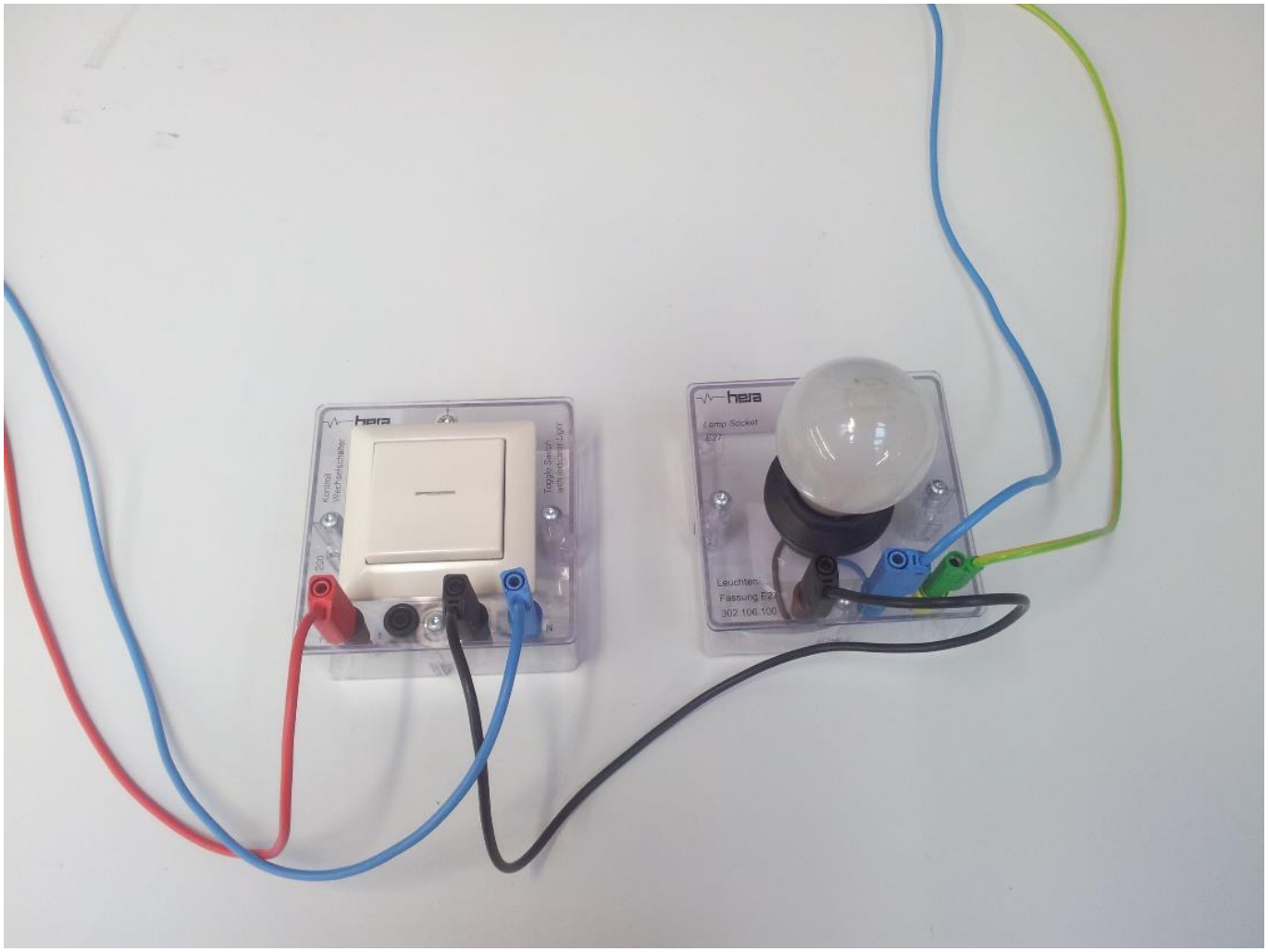

Welche Ausschaltung ist dargestellt? mit Kontrollbeleuchtung/Orientierungsbeleuchtung

Aufgabe 14:

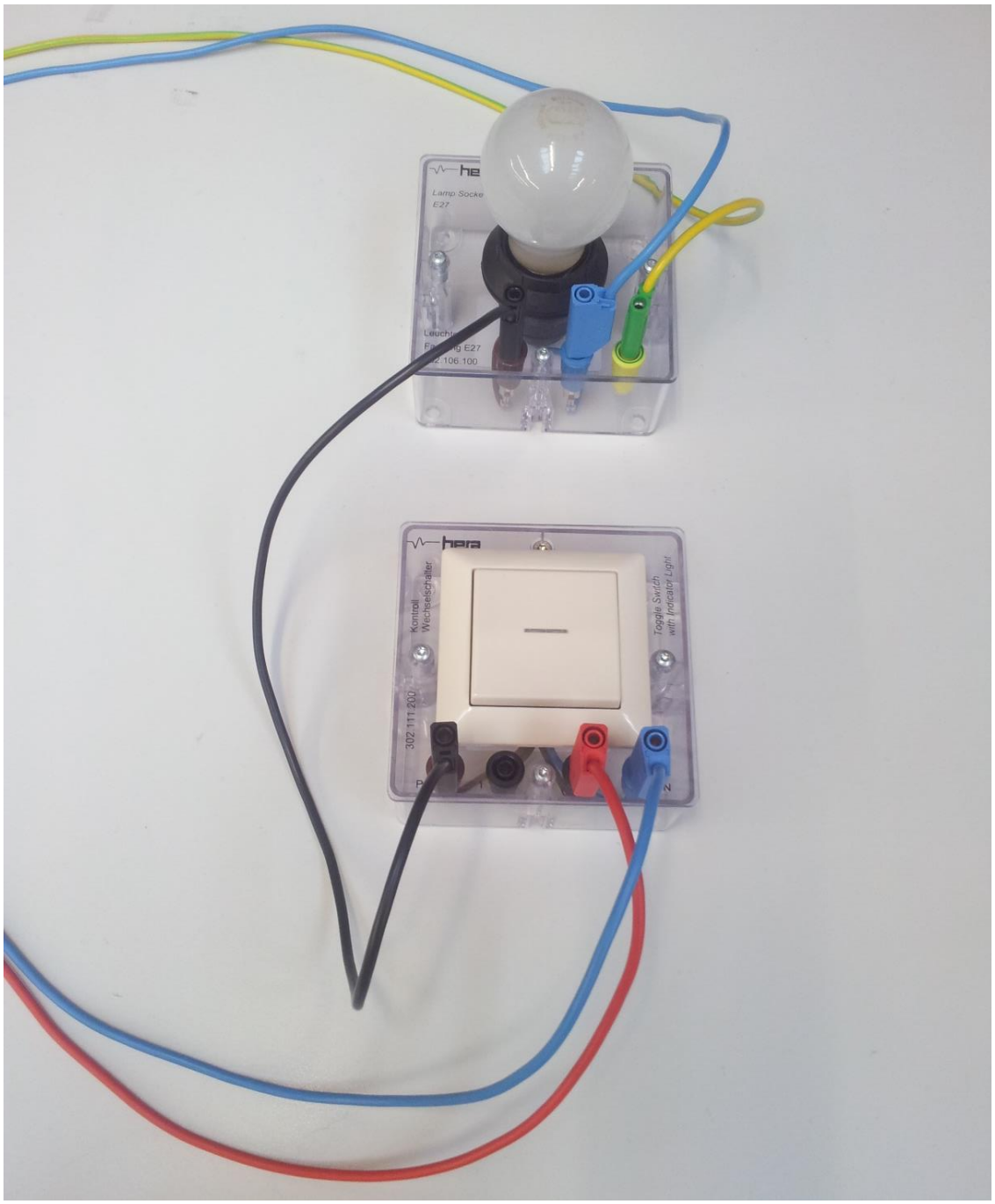

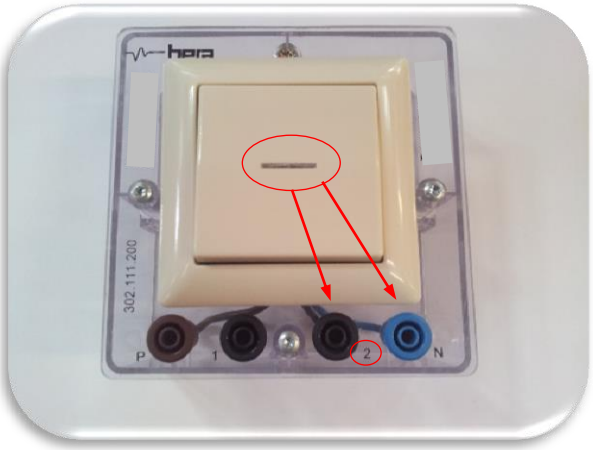

Welche Ausschaltung ist dargestellt? mit Kontrollbeleuchtung/Orientierungsbeleuchtung

hera
302 111 200
P
1
2
N

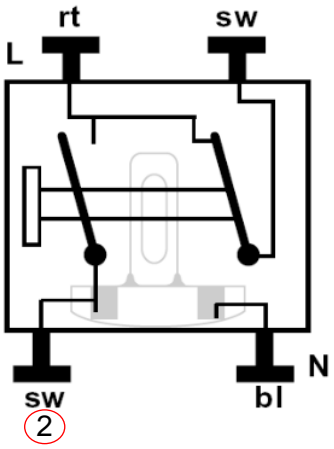
rt
sw
L
N
sw
2
bl

Aufgabe 15:

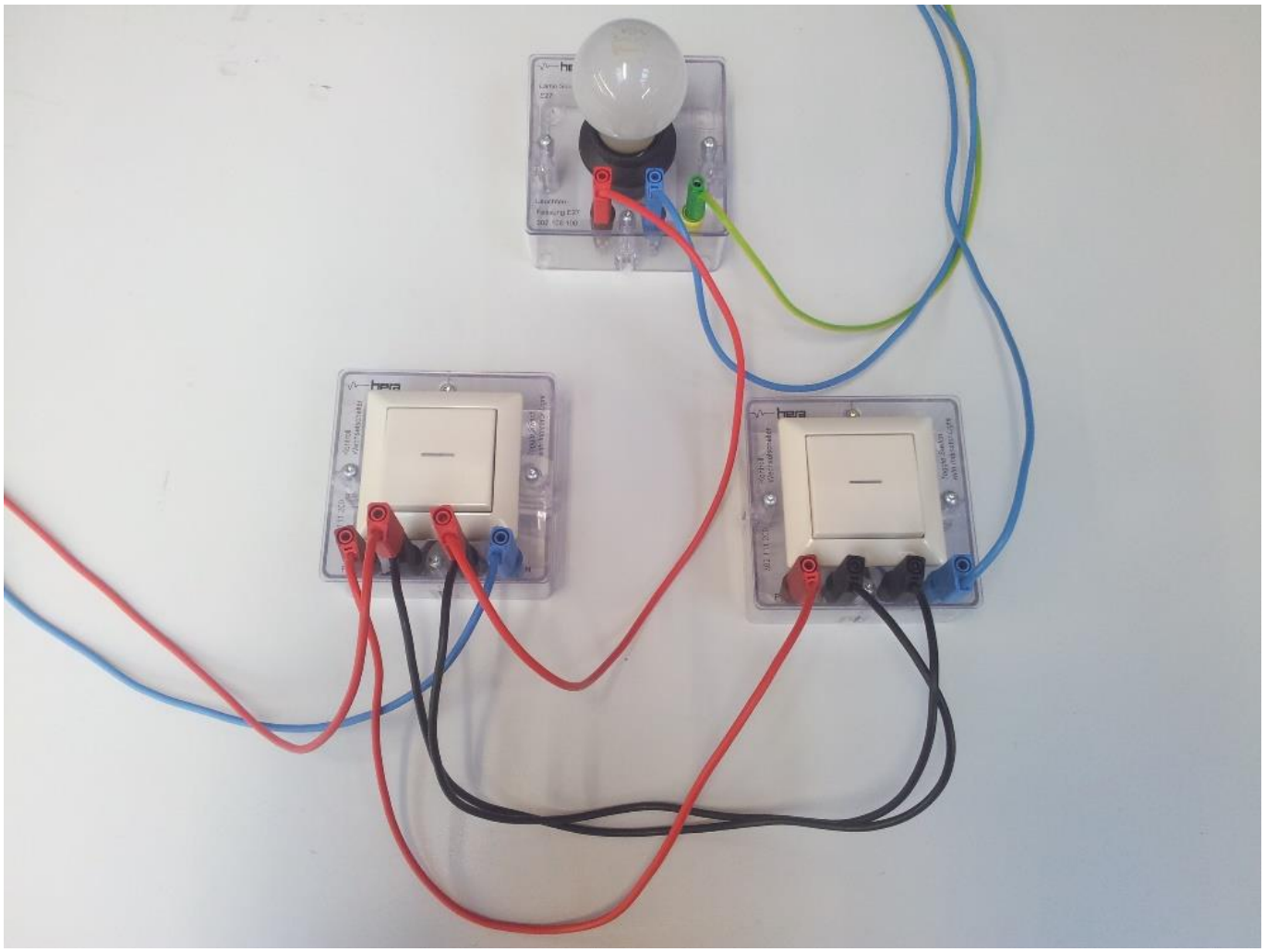

Welche Wechselschaltung ist dargestellt? mit Kontrollbeleuchtung/Orientierungsbeleuchtung

Aufgabe 16:

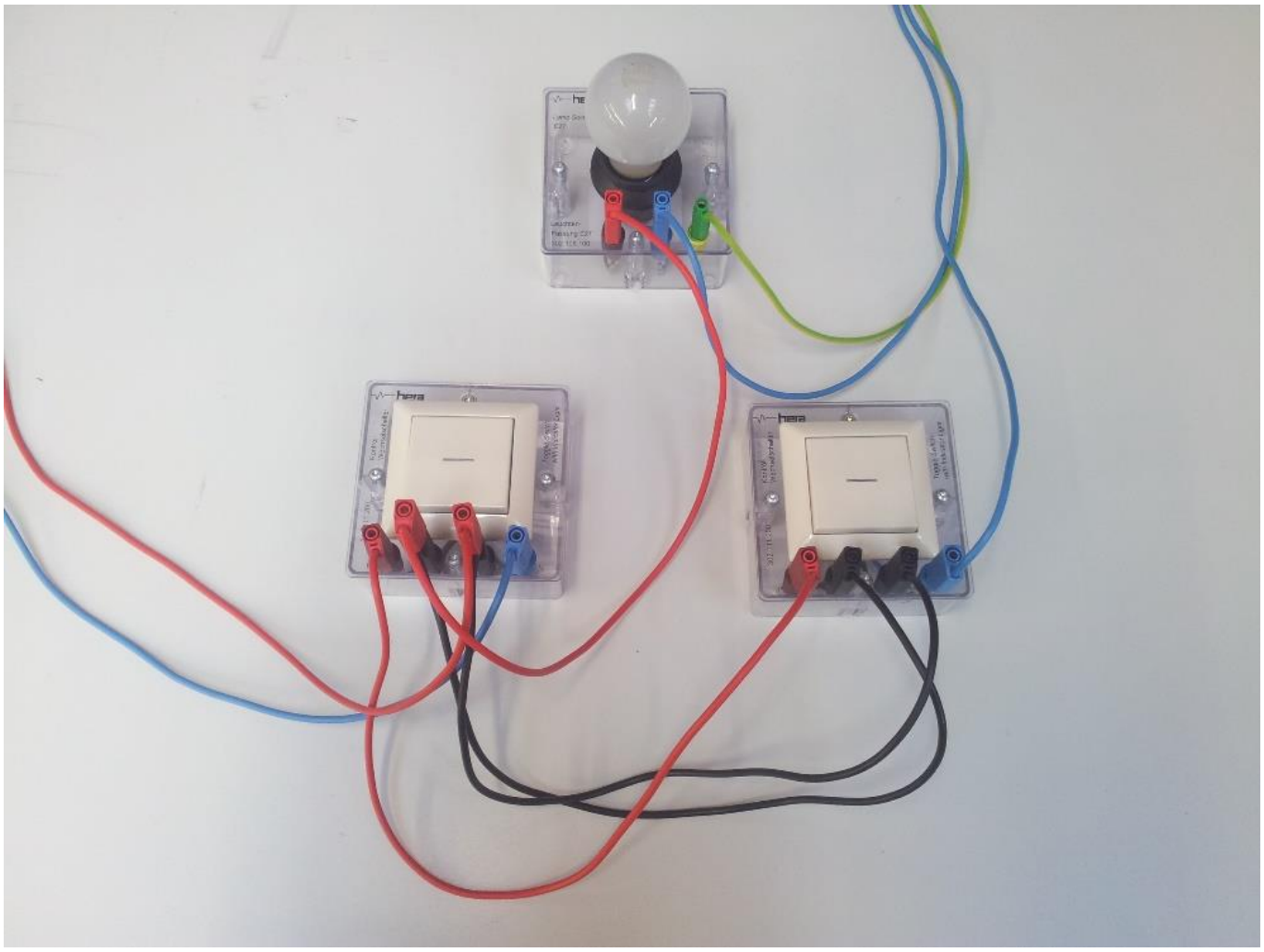

Welche Wechselschaltung ist dargestellt? mit Kontrollbeleuchtung/Orientierungsbeleuchtung